ورقة عمل في الرياضيات السنة الأولى "الأسبوع الرّابع"

صفحة الأستاذ خالد خلفاوي التعليمية
قناة الأستاذ خالد خلفاوي

أولا : أُلونُ البطاقة الصّحيحة.

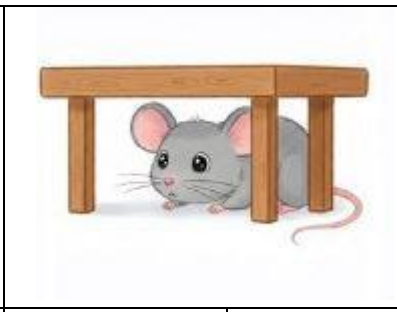		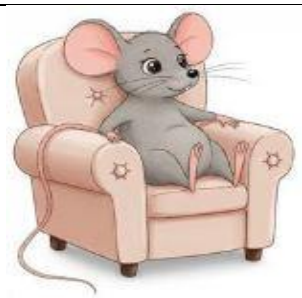		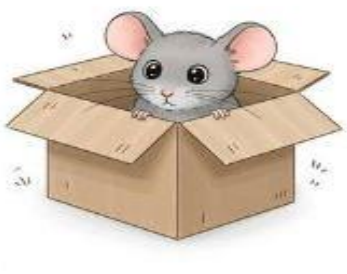	
تحت	أمام	وراء	فوق	داخل	خارج
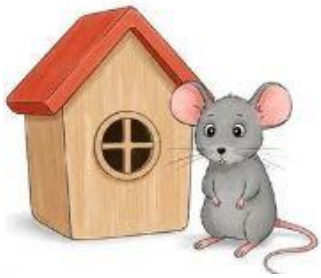		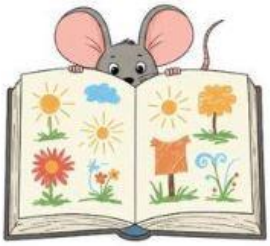		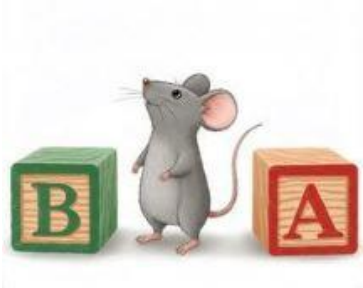	
أمام	بجانب	فوق	خلف	بين	وراء

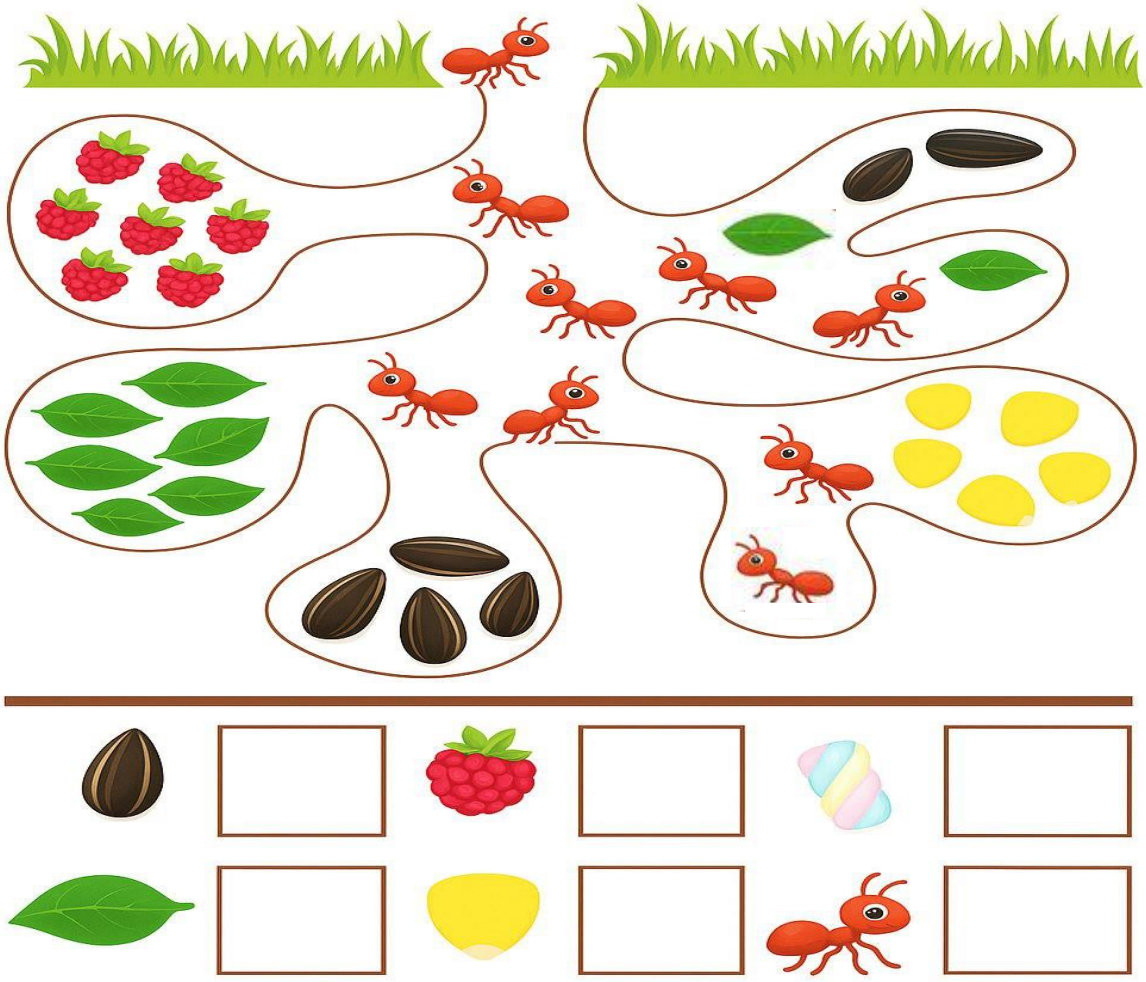

ثانيا: أَحسبُ و أَكتبُ الرّقمَ في الخانة المناسبة .