السنة الأولى

دفتر

الألعاب الرياضياتية

اسم التلميذ :.....

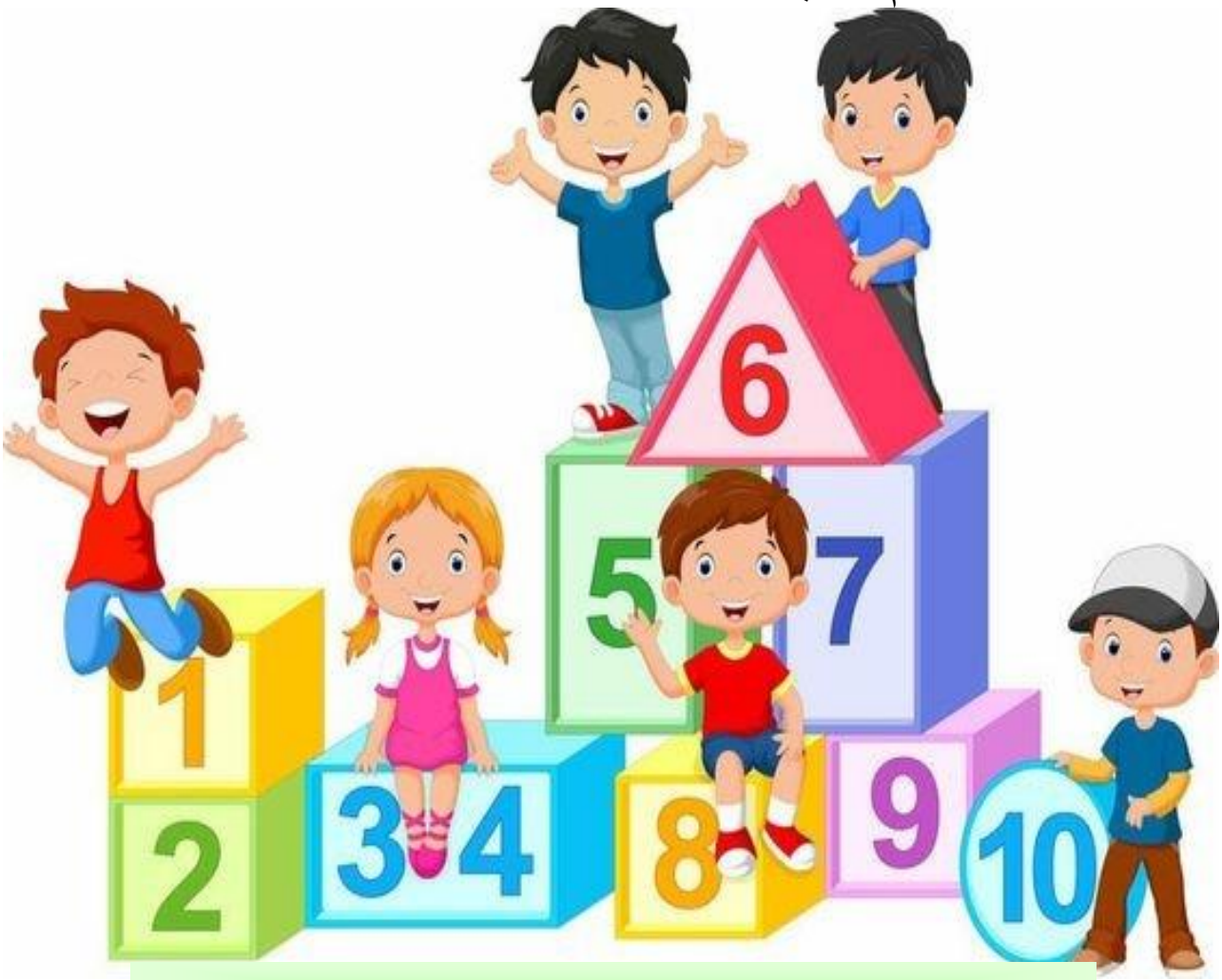

من إعداد الأستاذة : سهيلة محمد

اللعبة رقم 1 : إتباع المسار / تتبع المسار دون رفع القلم

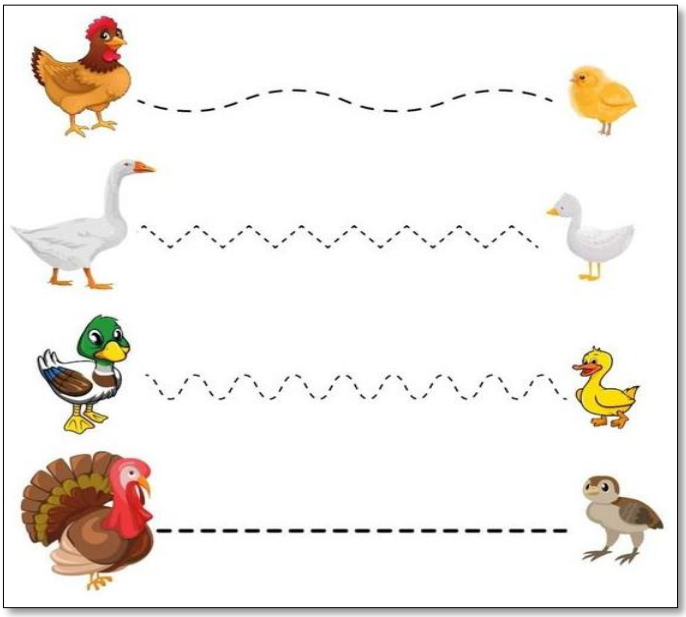

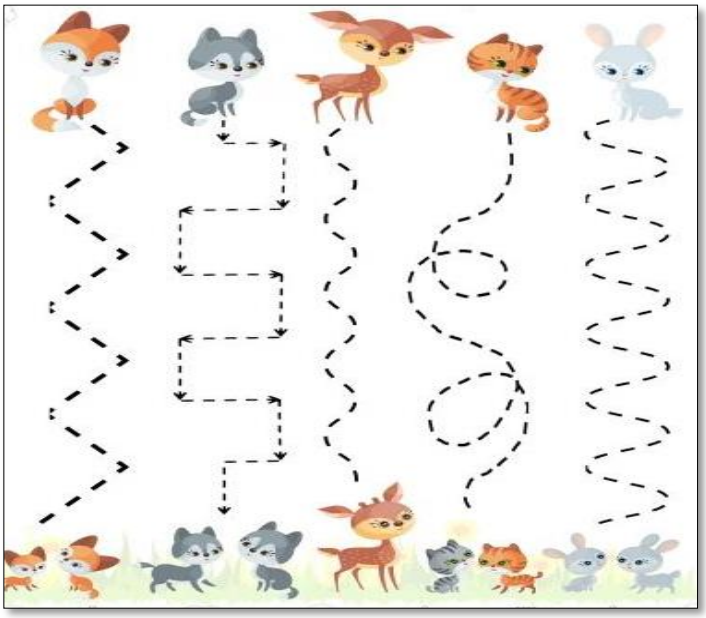

اللعبة رقم 2 : الظل المطابق / أربط بين الحيوان و ظله

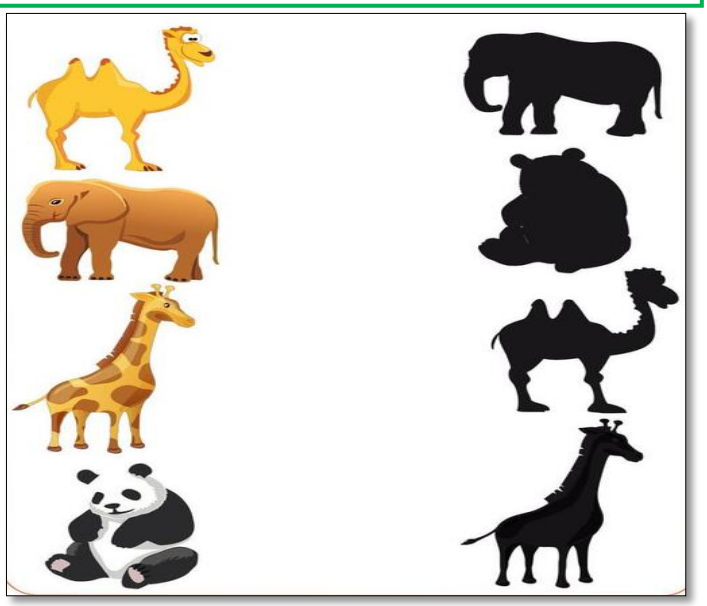

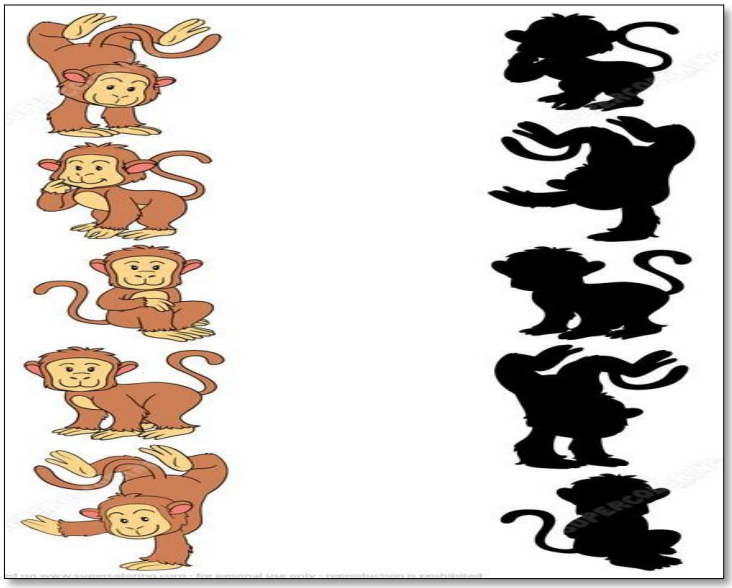

اللعبة رقم 3 : تكملة النمط / أربط بين المجسم و قالبه

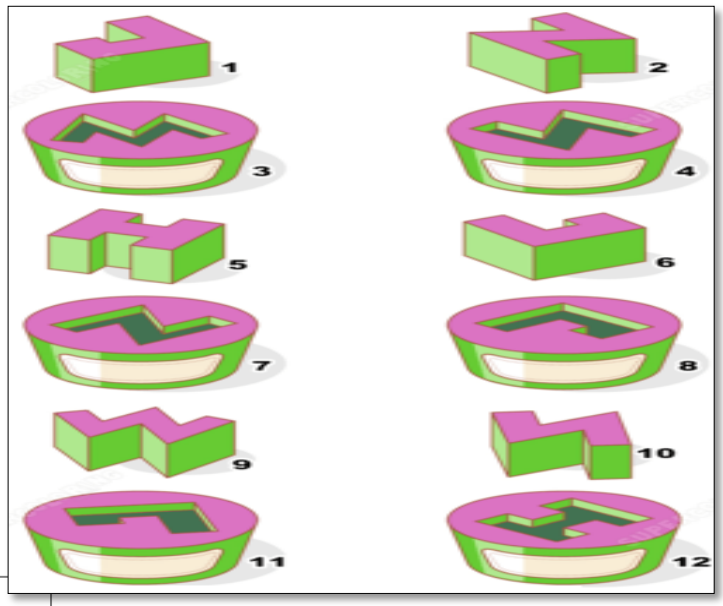

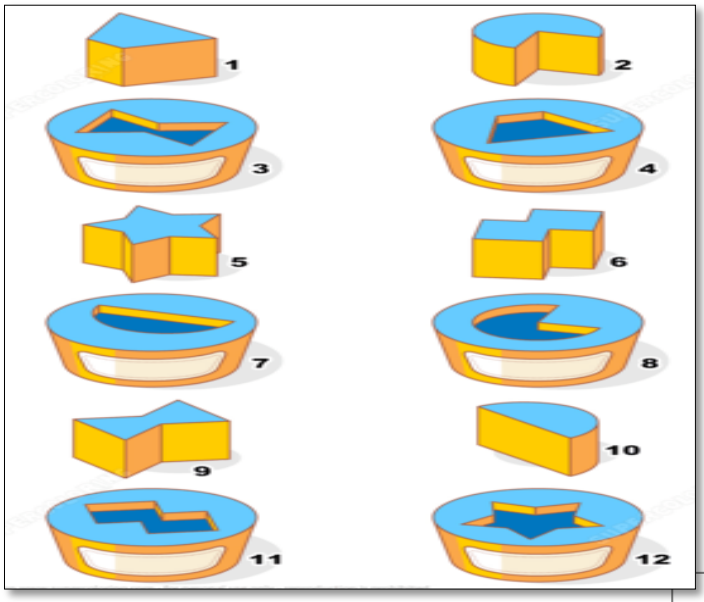

اللعبة رقم 4 : الشكل الدخيل / أعين الشكل الدخيل و ألونه

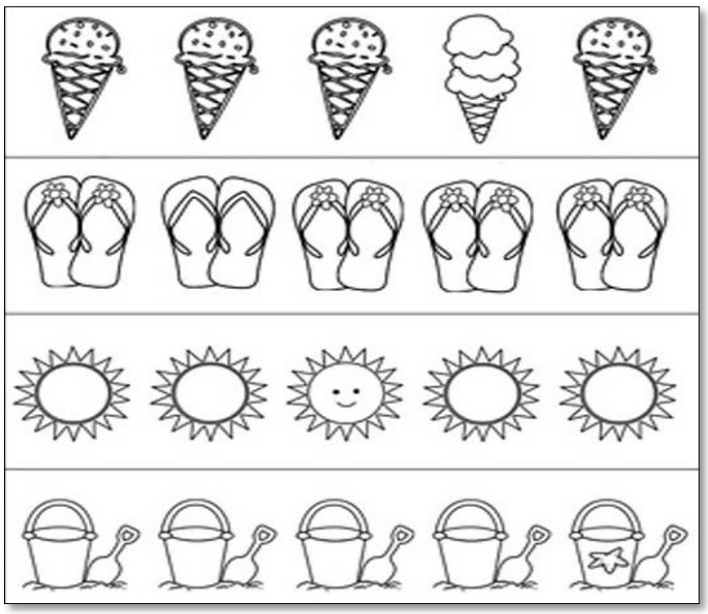

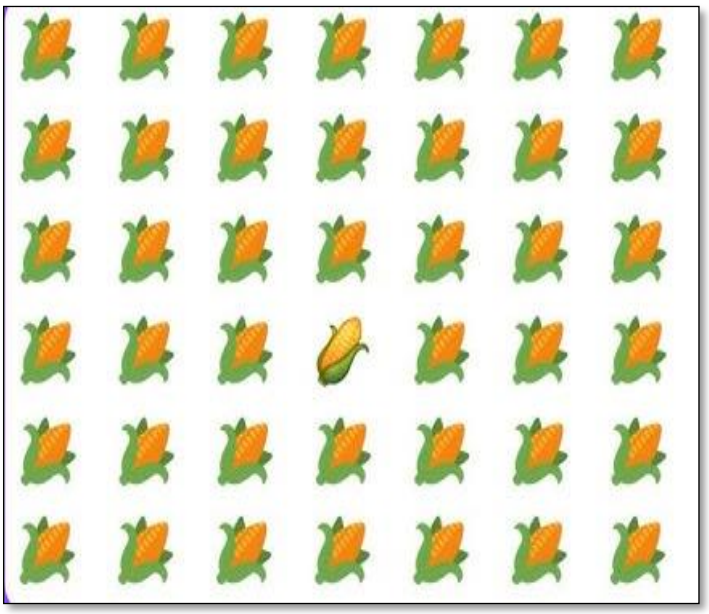

اللعبة رقم 5 : الجواب الصحيح / اختر الجواب الصحيح

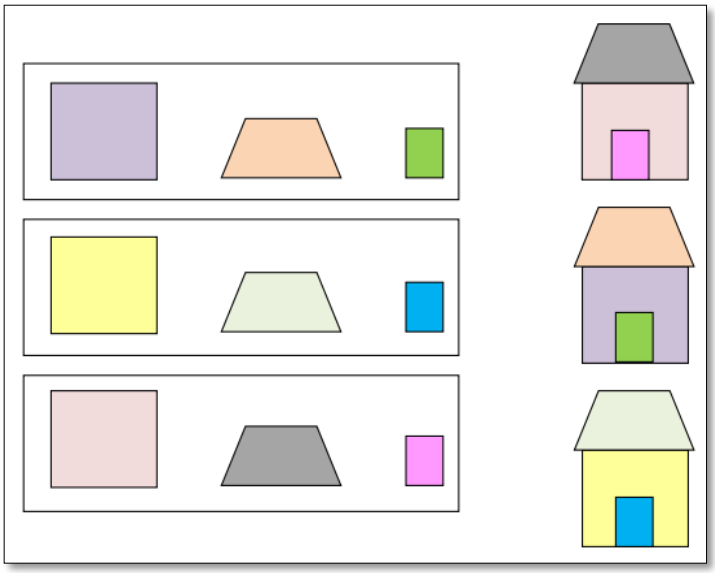

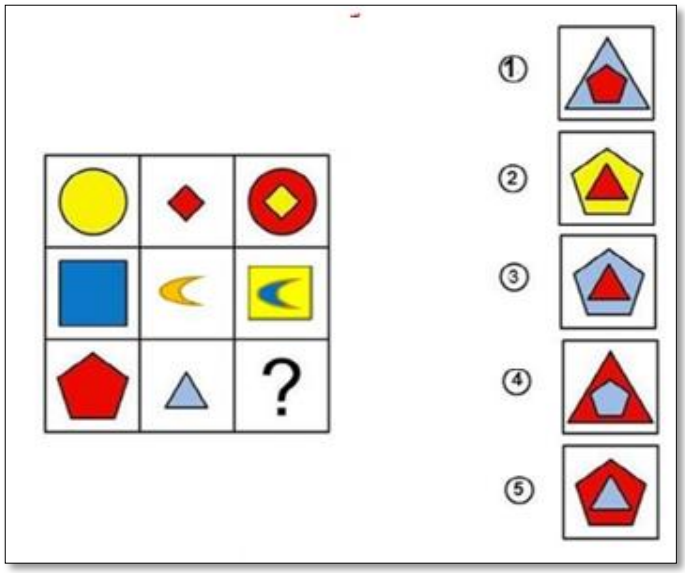

اللعبة رقم 6 : نسخ المرآة / استعمل مهاراتك الحسابية لإيجاد الأعداد الصحيحة

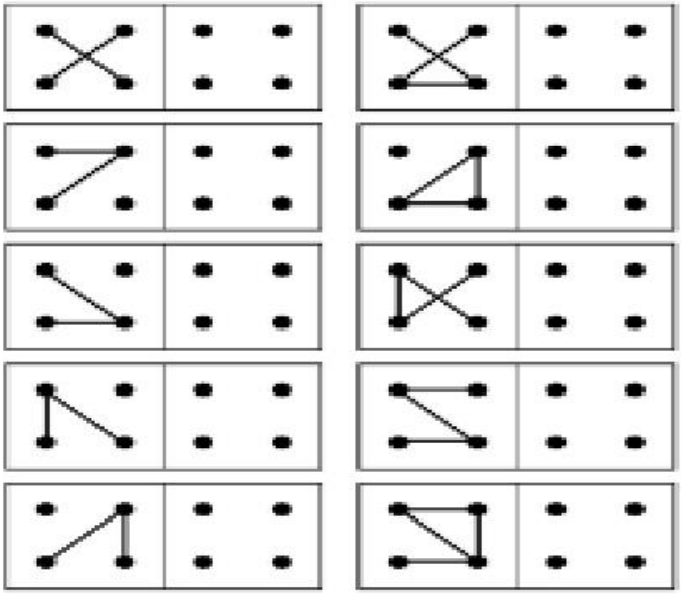

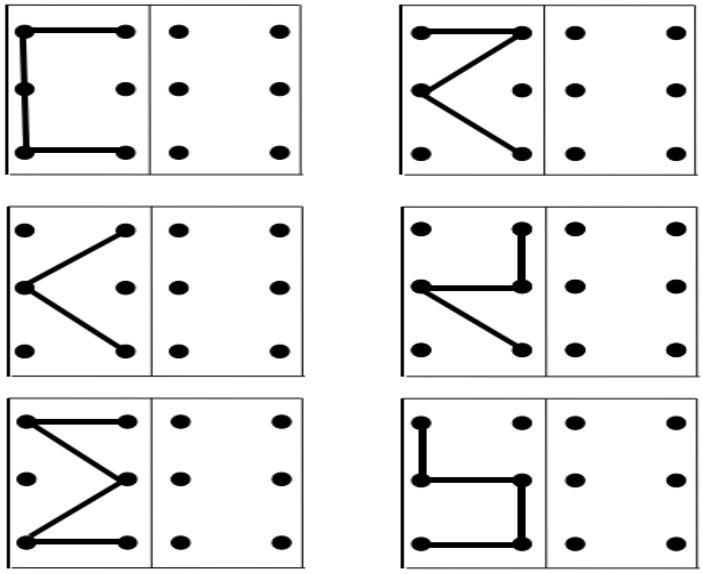

اللعبة رقم 7: سباق الأسهم / ألون الأسهم حسب الدليل في الأعلى

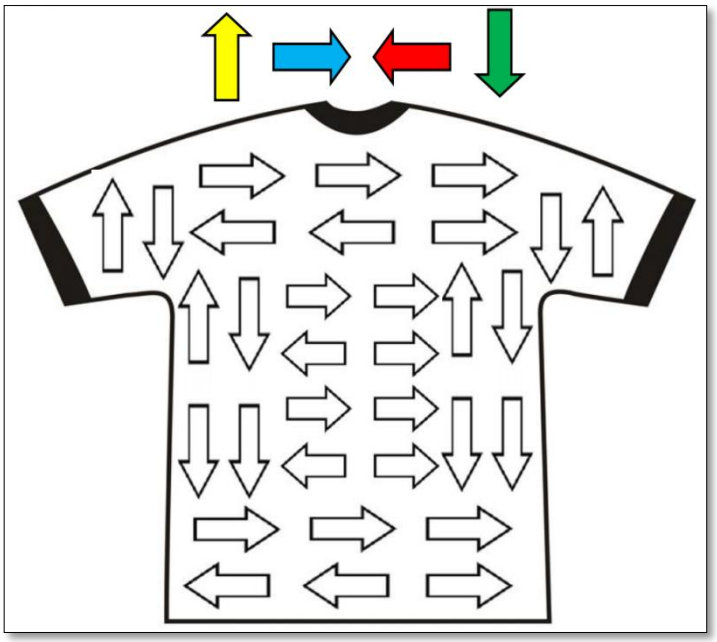

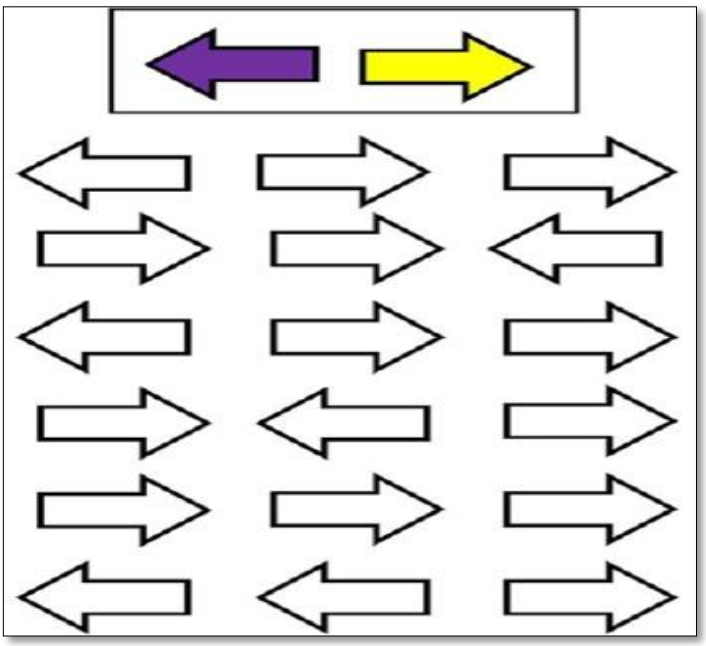

اللعبة رقم 8: المشفر الصغير / أجيب حسب الدليل

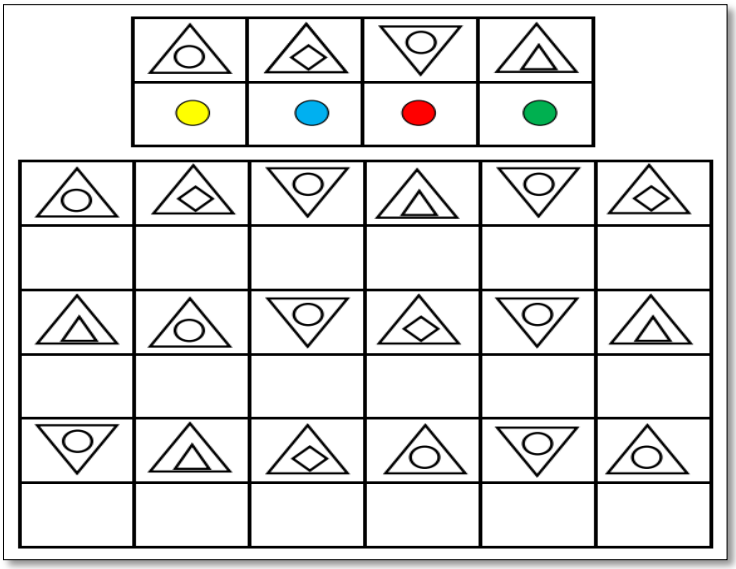

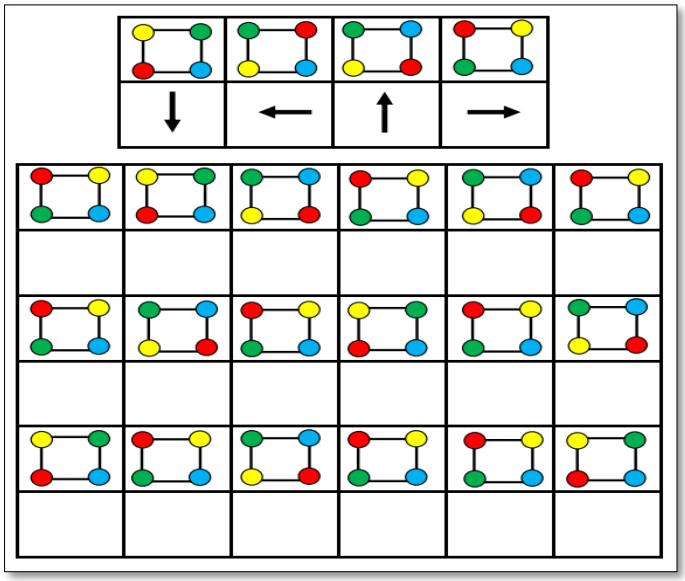

اللعبة رقم 9: تكملة النمط / اختر الشكل المناسب

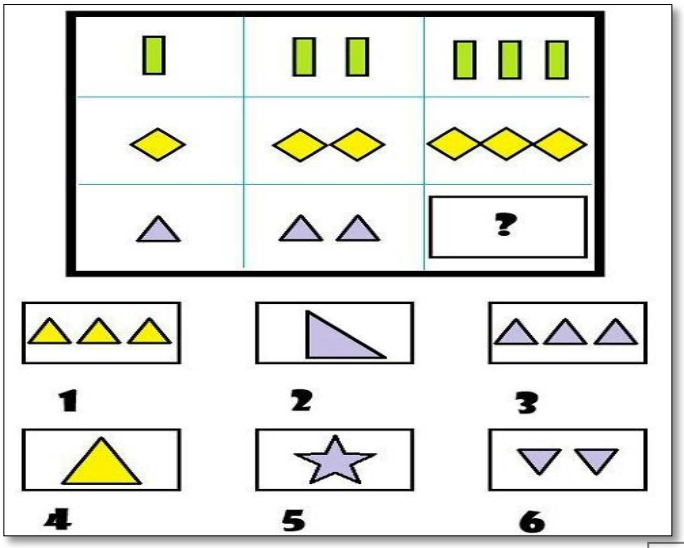

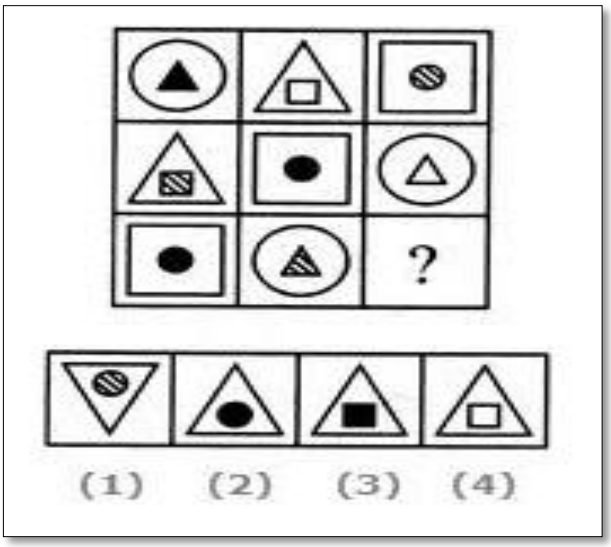

اللعبة رقم 10 : المتاهة / أكمل بالرقم المناسب لتكون النتيجة صحيحة

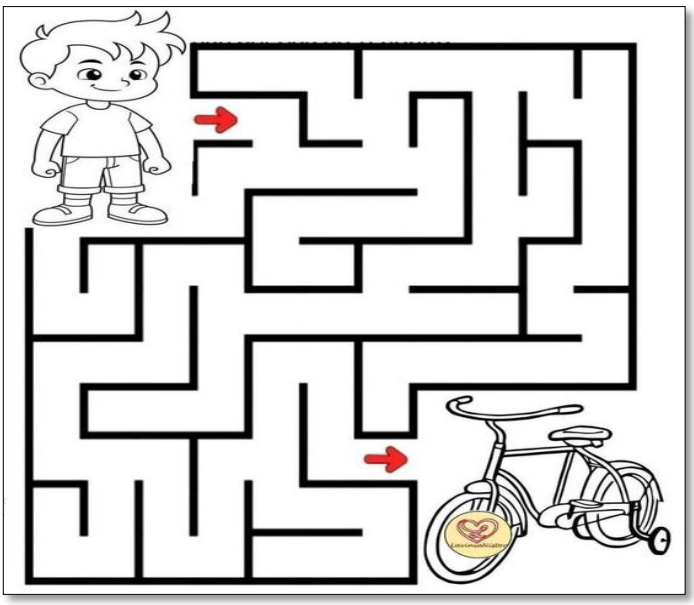

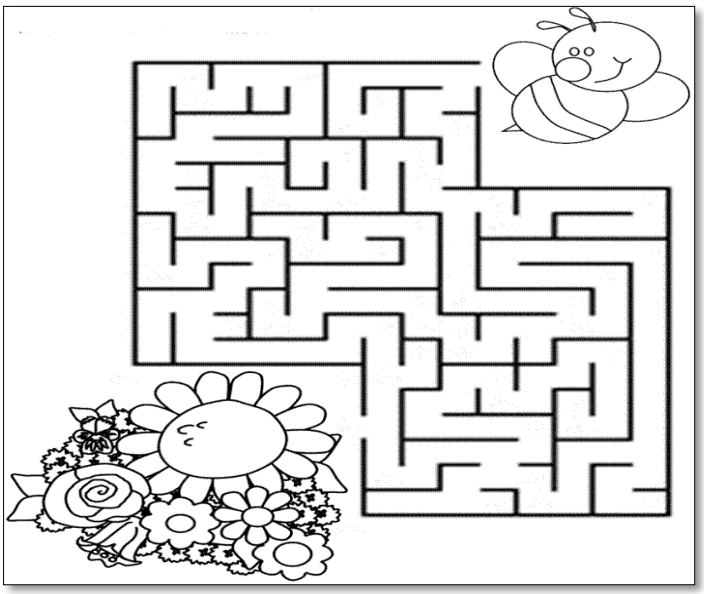

اللعبة رقم 11 : فيل السرك / ألون حسب الأشكال في الأعلى

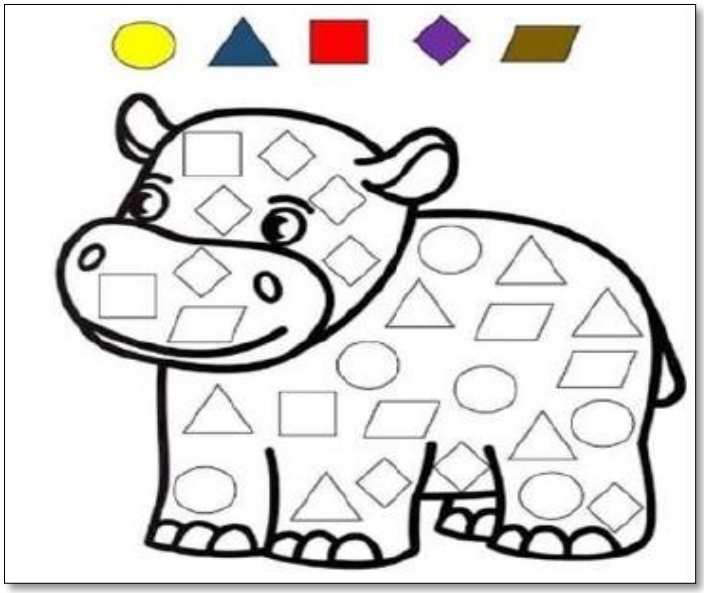

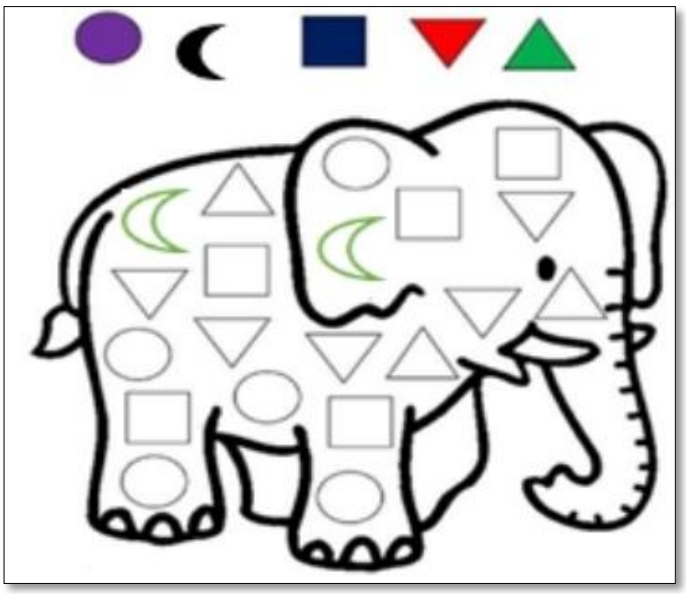

اللعبة رقم 12 : لعبة الدخيل / تحديد الأسهم التي ليس لها نفس الاتجاه

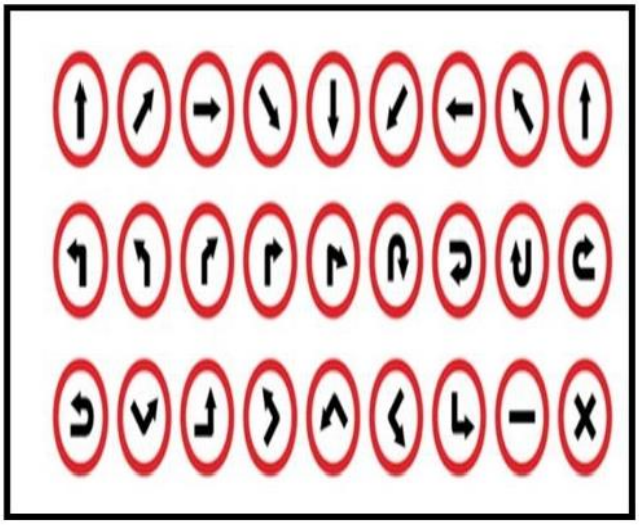

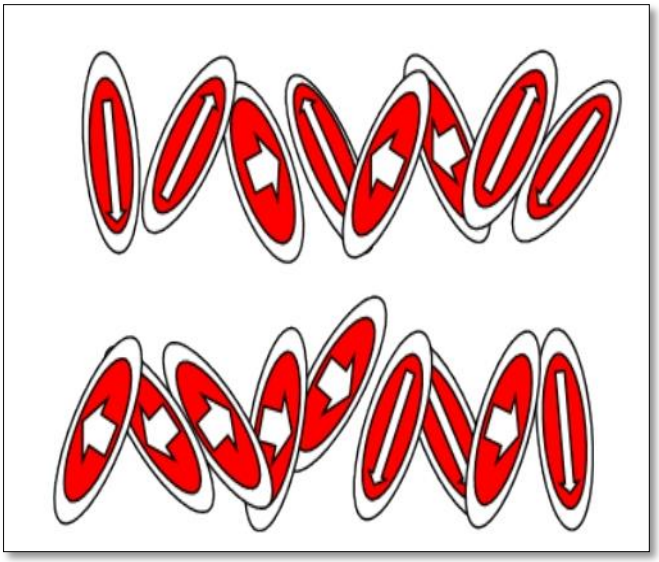

اللعبة رقم 13 : المتاهة / ساعد القردة للوصول إلى النخلة و القبطان للوصول إلى السفينة

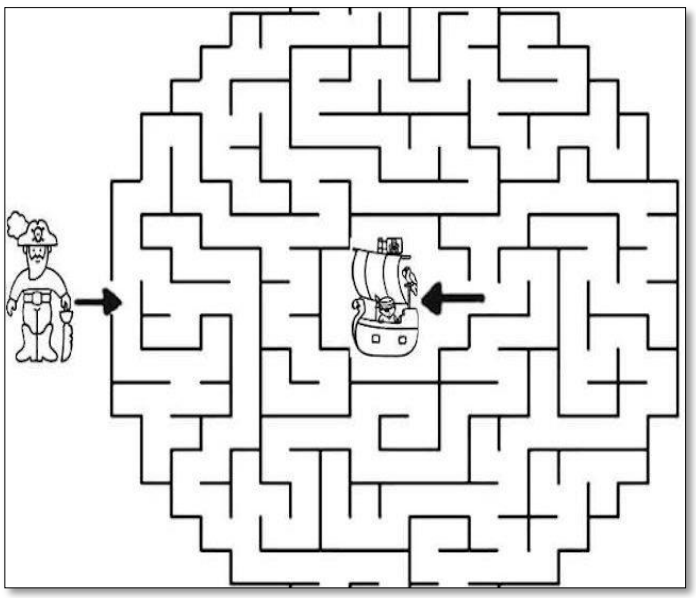

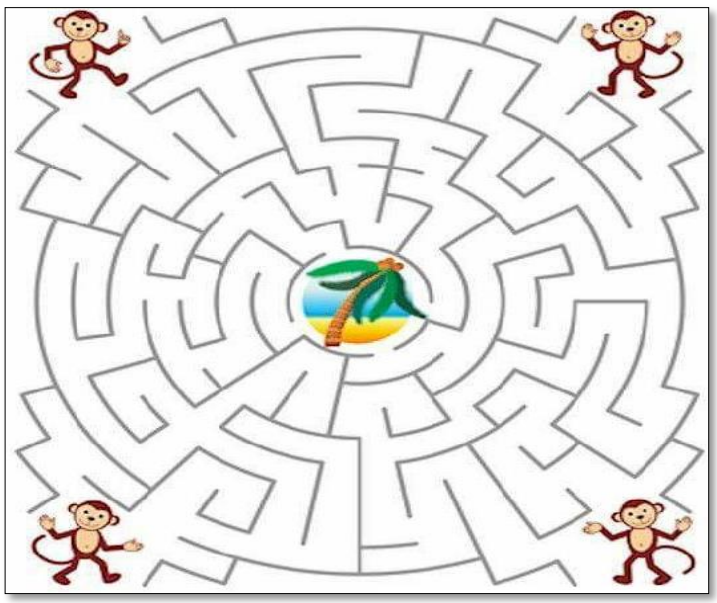

اللعبة رقم 14 تحدي التحفة / عد الأشكال و أكتبها أمام الشكل في الأعلى

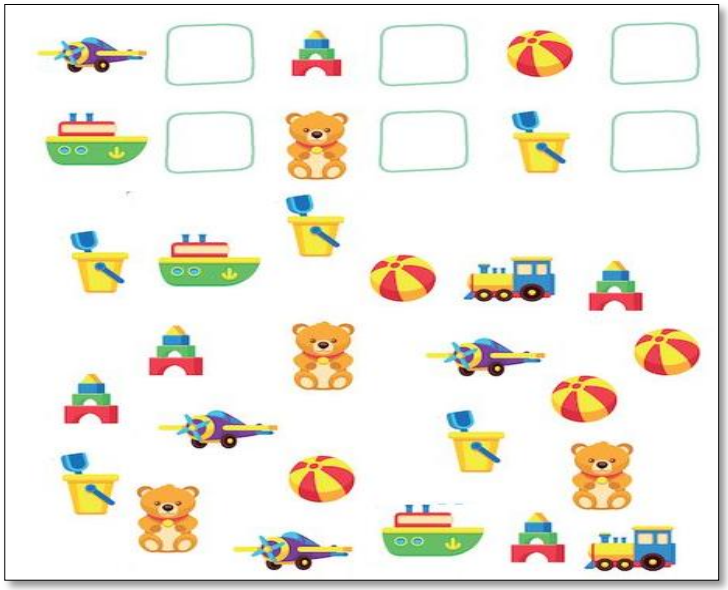

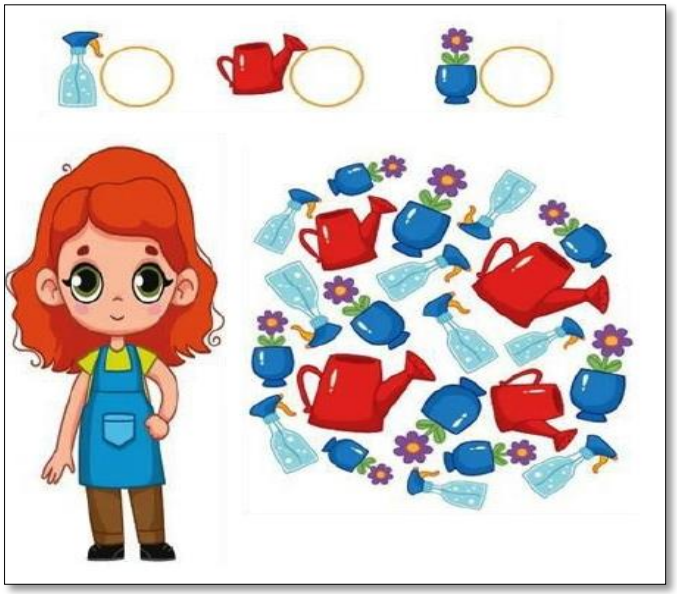

اللعبة رقم 15: مربع الأعداد / اكتب الأعداد المناسبة داخل الخانات

اكتب الأعداد من 1 إلى 3

2		1
3		2

أكتب الأعداد من 1 إلى 4

	2		
1	3		4
		4	
	4		1

اللعبة رقم 16 : لعبة النرد / أحسب النقاط ثم ألون حسب العدد

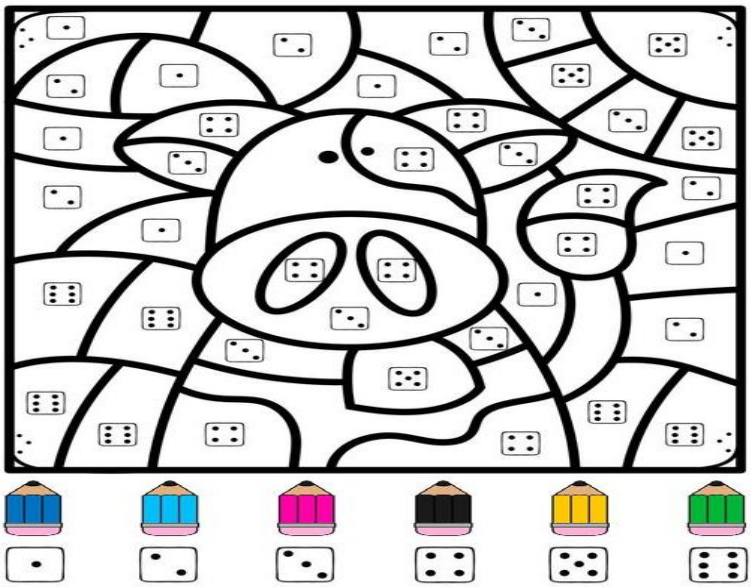

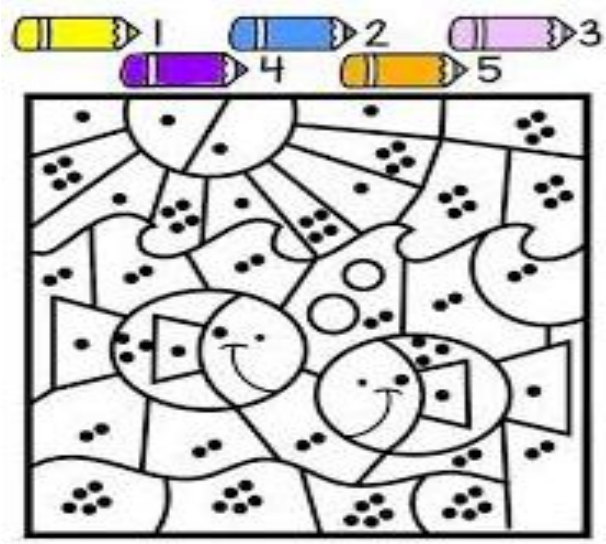

اللعبة رقم 17 : الأرقام المتقاطعة الرياضية / أكتب الأرقام لتكون المساواة صحيحة

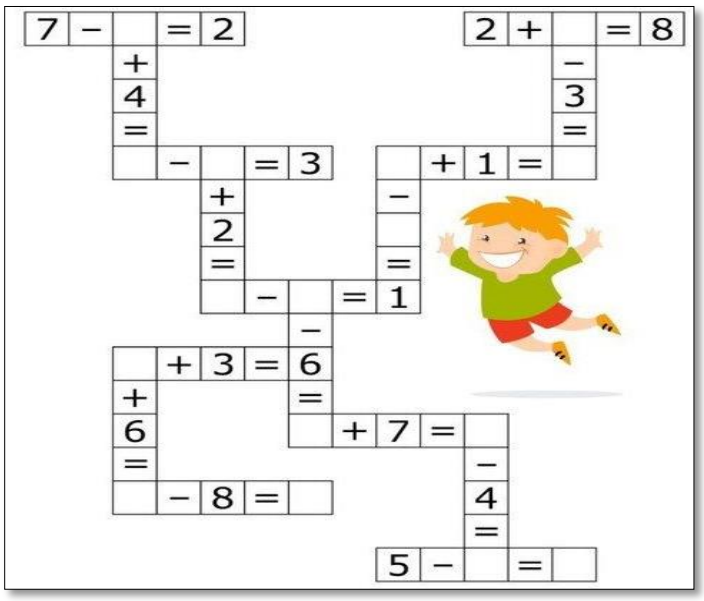

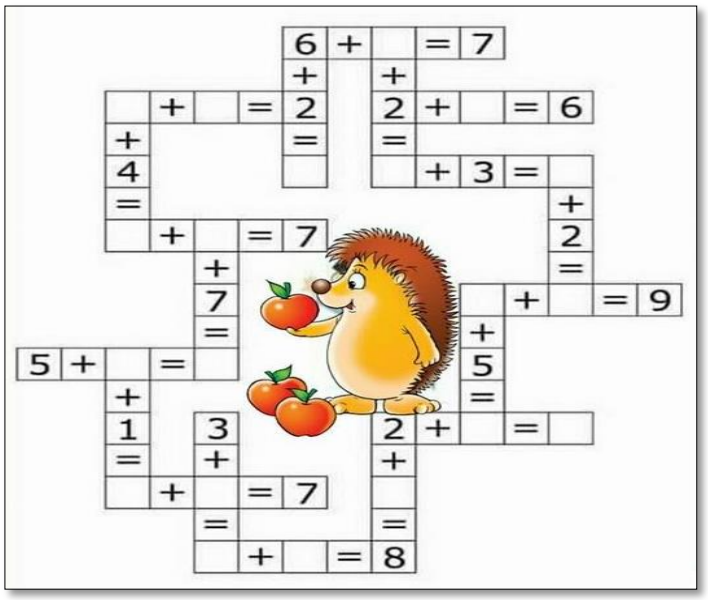

اللعبة رقم 18 : الحساب السريع / حرك عود ثقاب واحد لتكون المساواة صحيحة

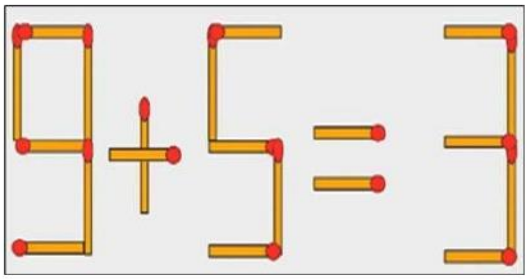

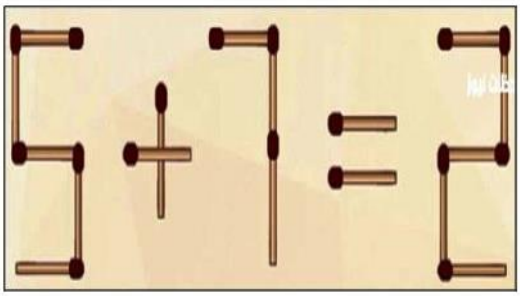

اللعبة رقم 19 : العدد الناقص / اكتشف العلاقة بين أرقام النرد و اكتب العدد المناسب .

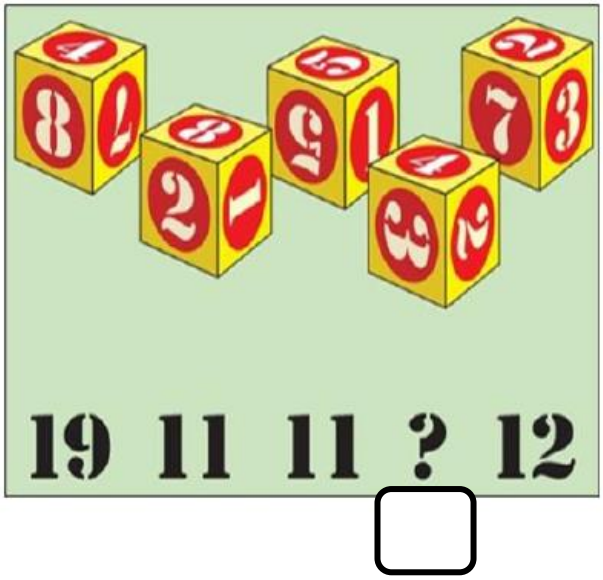

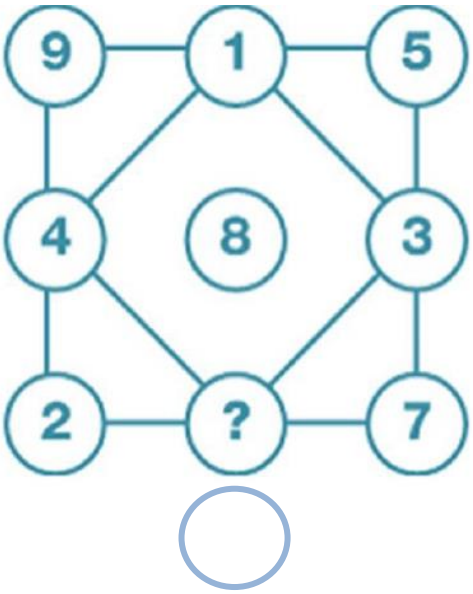

اللعبة رقم 20: لعبة القطع المتبادلة / اختر القطع المناسبة للمرصوفة

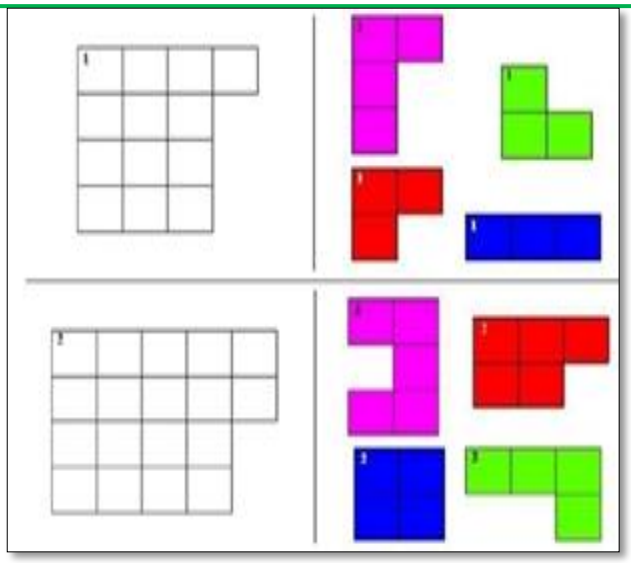

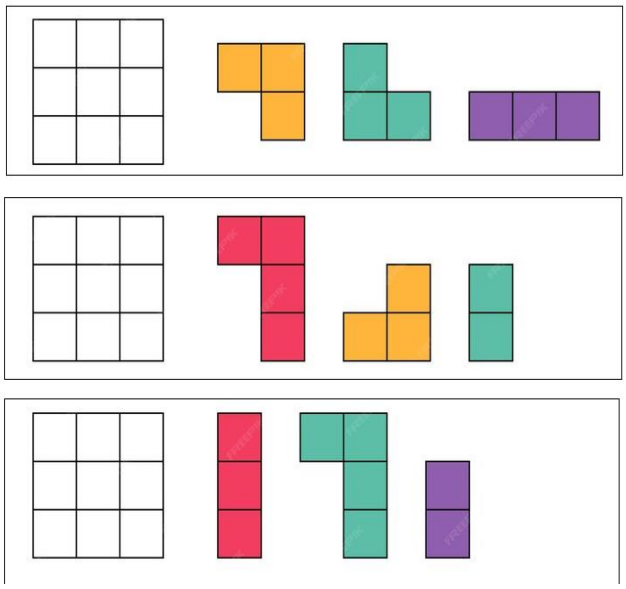

اللعبة رقم 22 : العد الذهني / احسب عدد المثلثات في الشكل و اربطها مع العدد

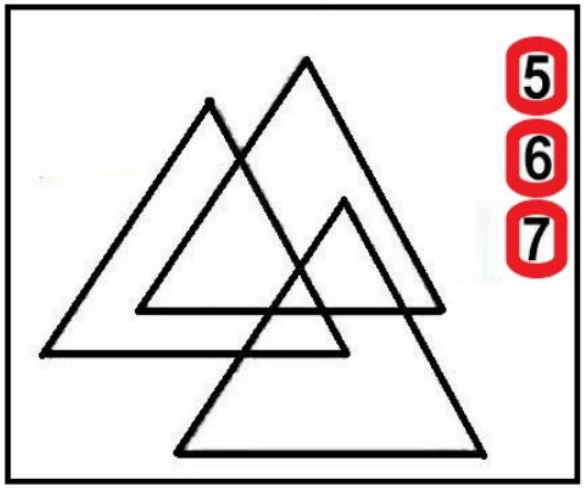

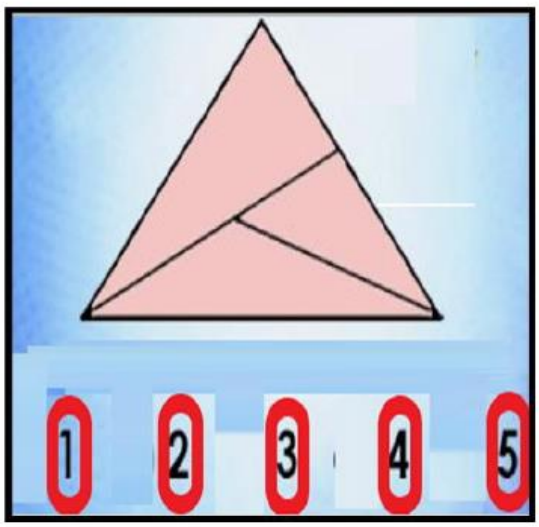

اللعبة رقم 23 : السيارة الملونة / أحسب و ألون حسب العدد

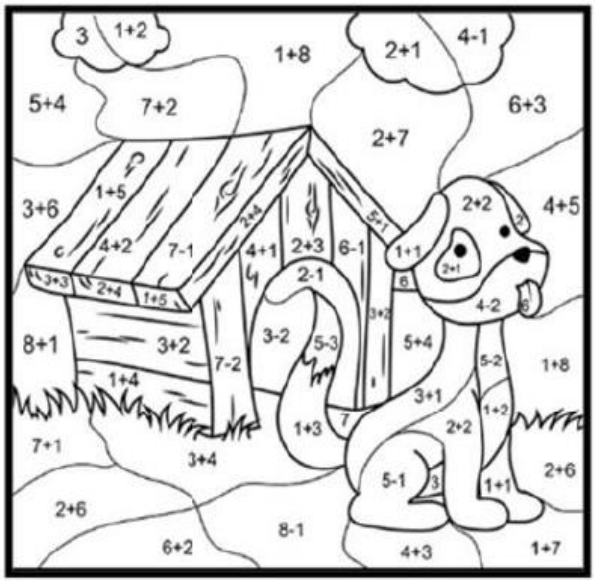

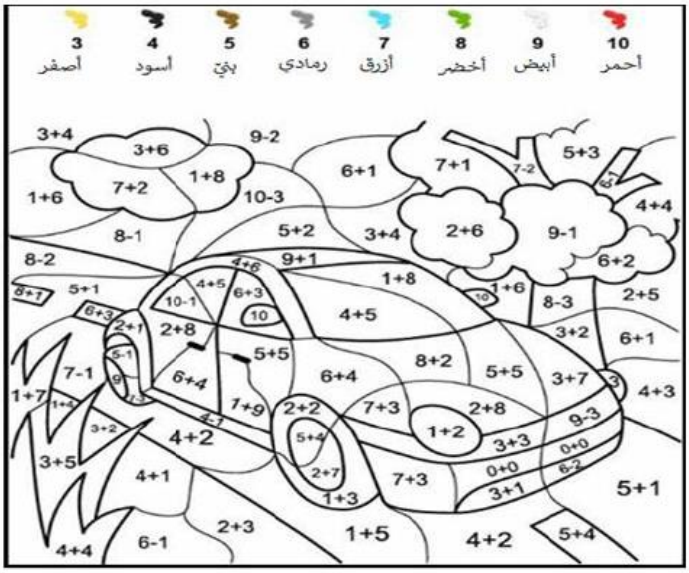

اللعبة رقم 24 : لعبة تشكيل مربع / تشكيل المربع بالأشكال الموجودة

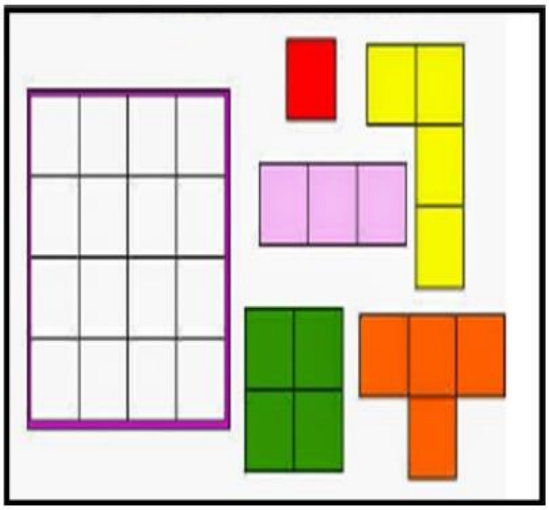

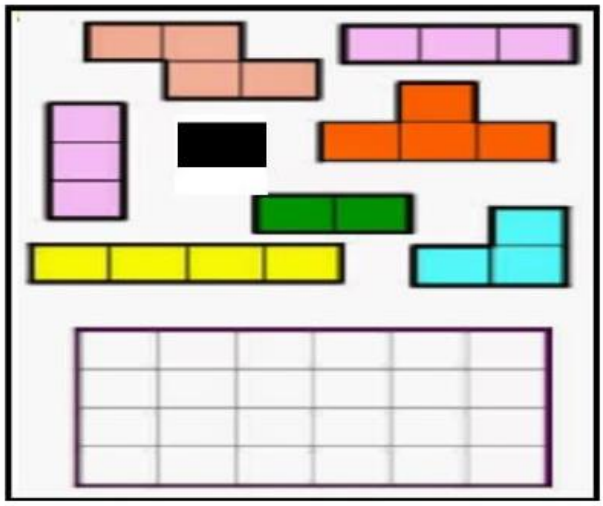

اللعبة رقم25 : الاختلاف بين الصورتين / أكتشف الاختلاف بين الصورتين

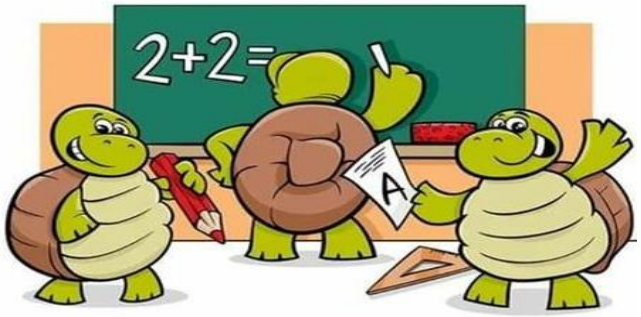

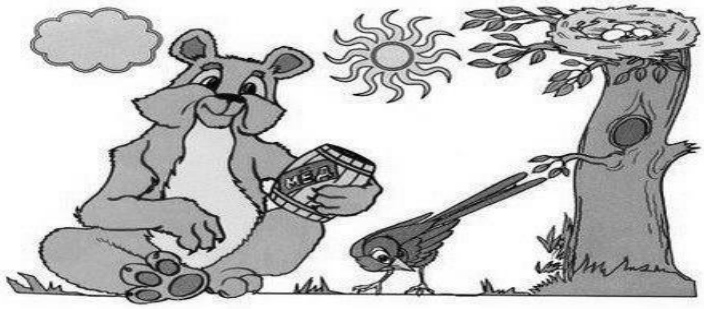

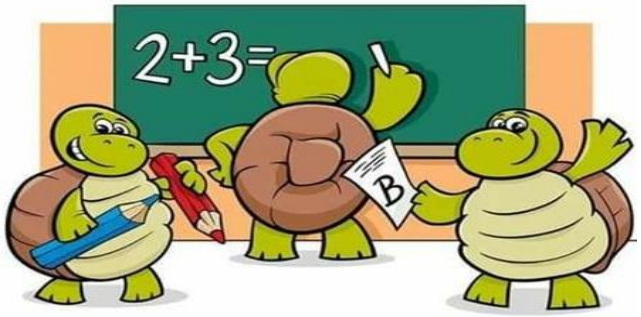

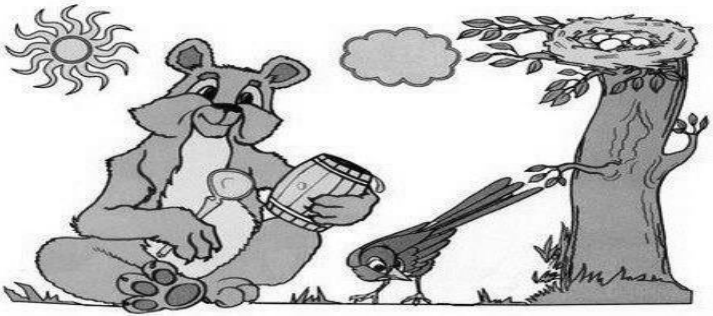

اللعبة رقم 26 : العدد المخفي / أكتب العدد أمام علامة الاستفهام

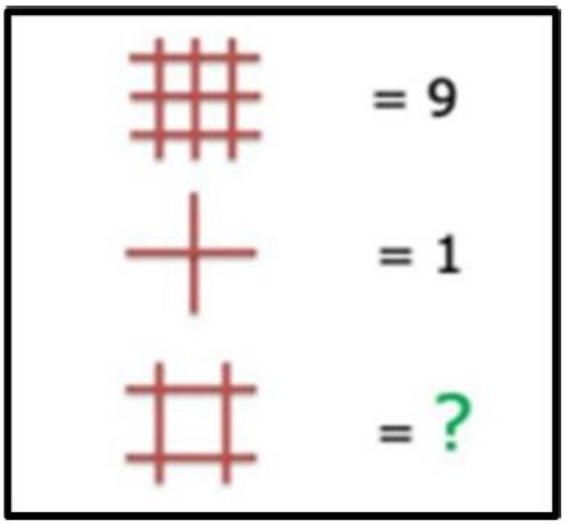

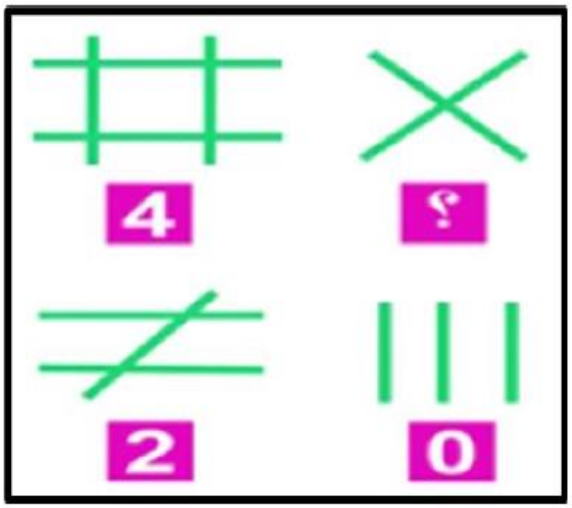

اللعبة رقم 27 : ألغاز الأشكال أو الأشكال الغامضة / جد النتيجة مع كل الأشكال

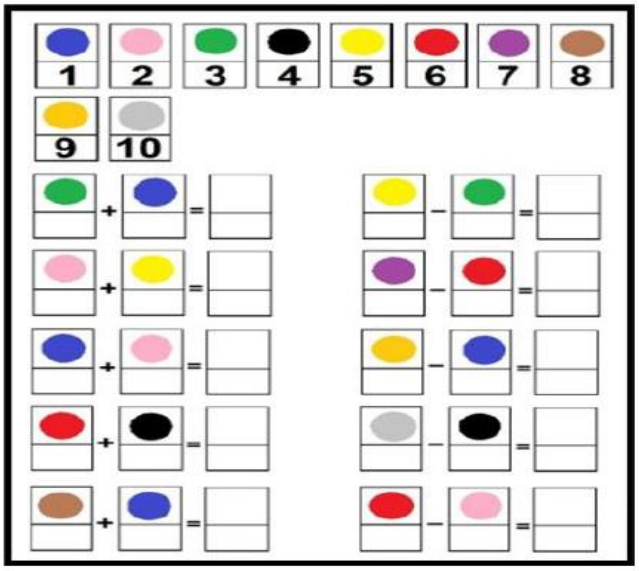

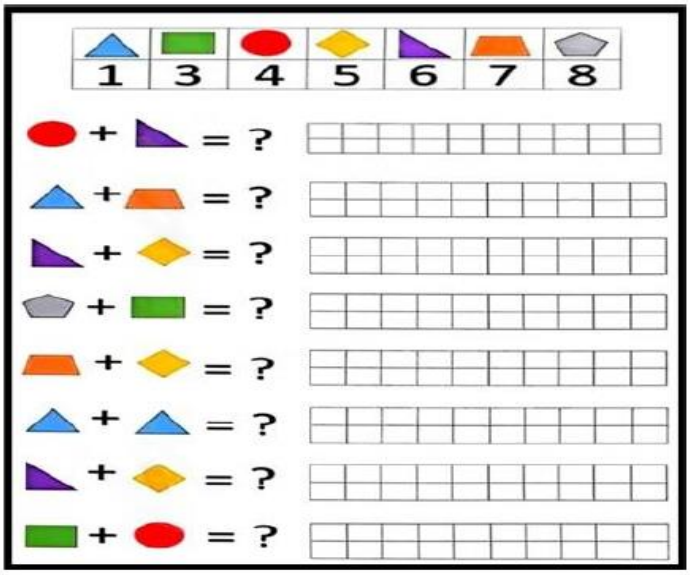

اللعبة رقم 28 : الشكل المختلف / لاحظ الأشكال و عين الشكل المختلف

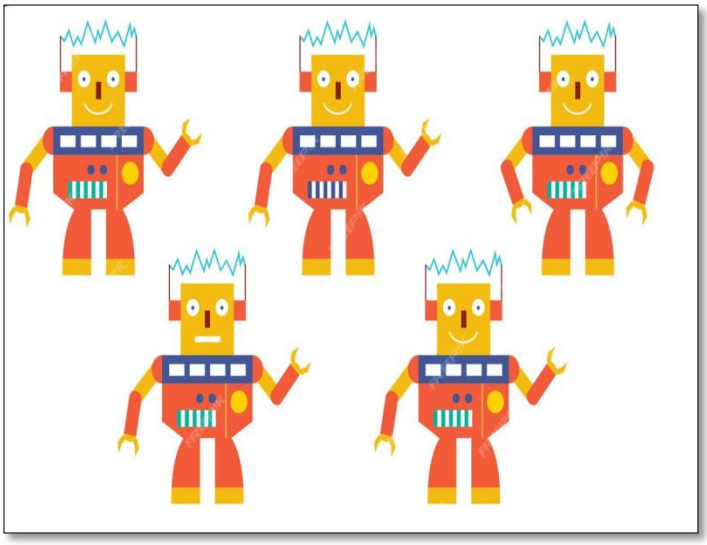

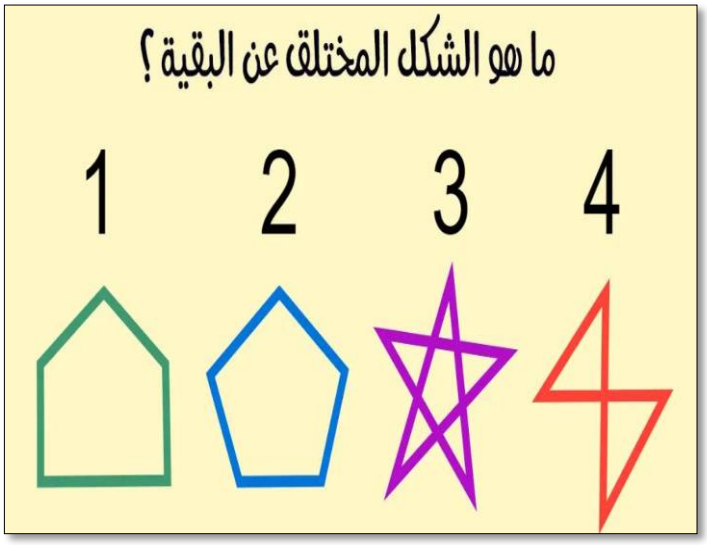

اللعبة رقم 29: سودوكو الألوان / ألون حسب ترتيب الأوان الأعلى / أرسم و ألون الشكل بحيث لا يتكرر في كل صف

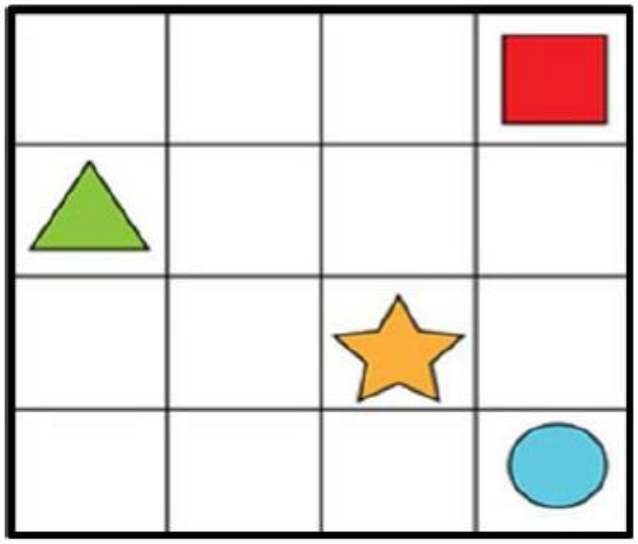

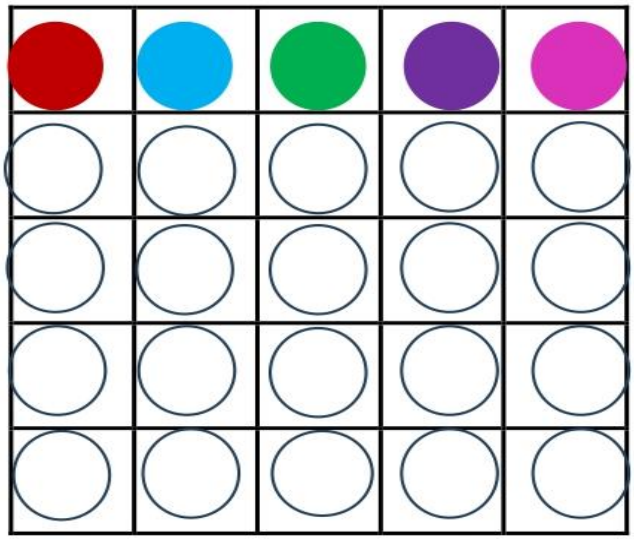

اللعبة رقم 31 : لعبة الون و أكتشف / أحسب و ألون حسب النتيجة

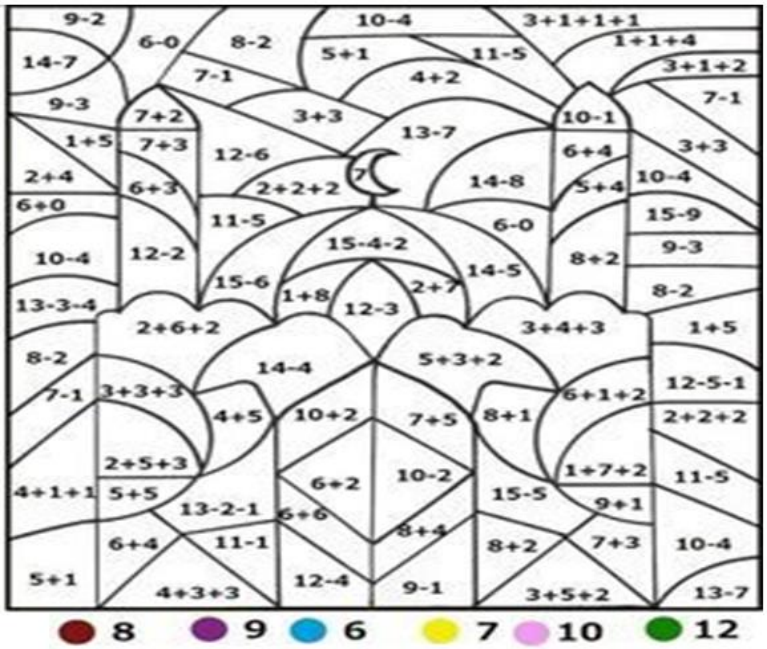

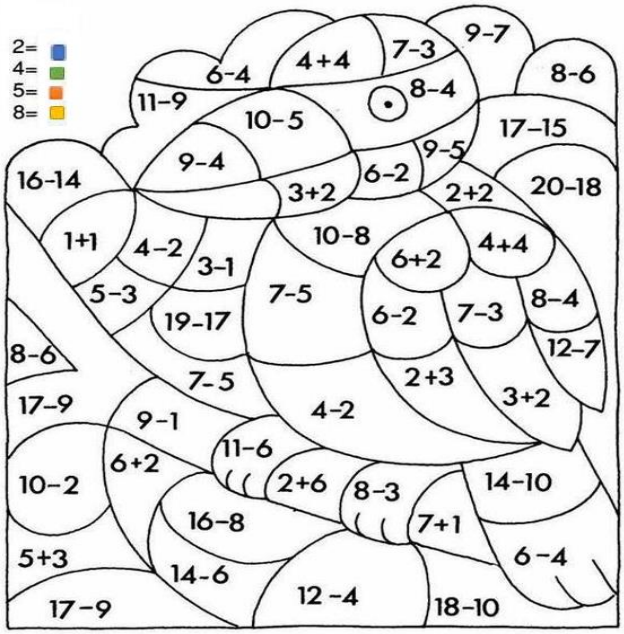

اللعبة رقم 33 : لعبة اختيار الجواب الصحيح / اختر الشكل المناسب و أربطه

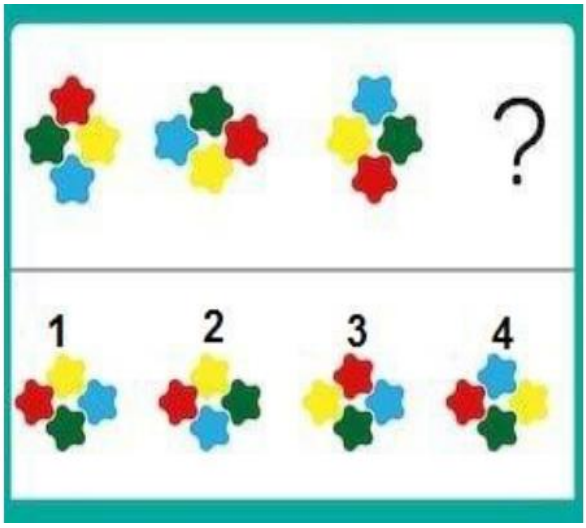

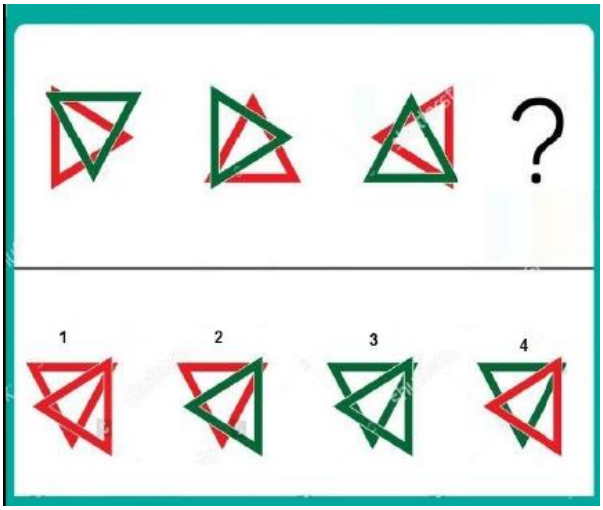

اللعبة رقم34 : لعبة الأرقام المتقاطعة / لاحظ البطاقات و احسب الناتج

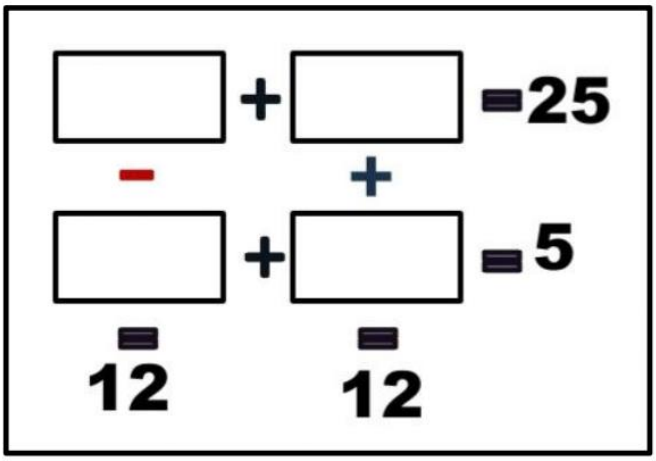

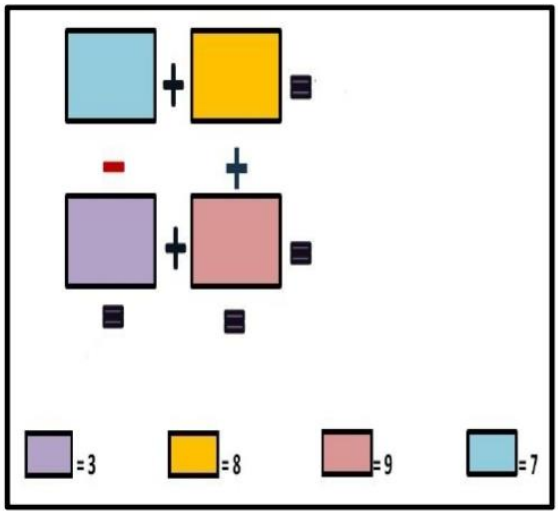

اللعبة رقم 35 : توصيل النقاط / أصل النقاط بترتيب تصاعدي للحصول على صورة

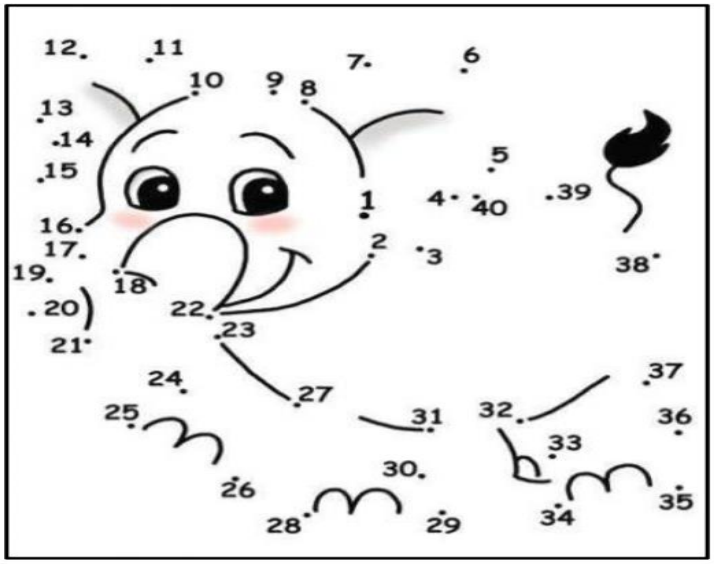

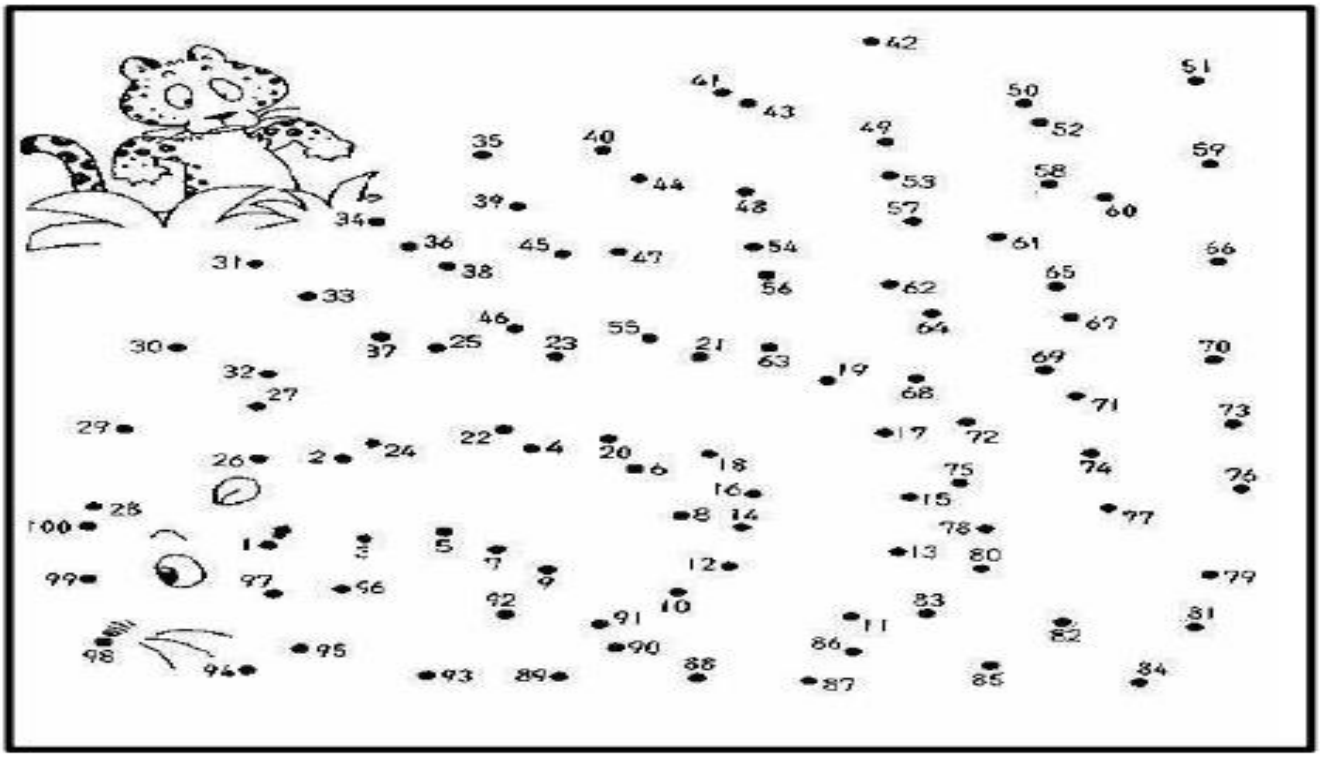